Enkel tabell 1 0 - 10

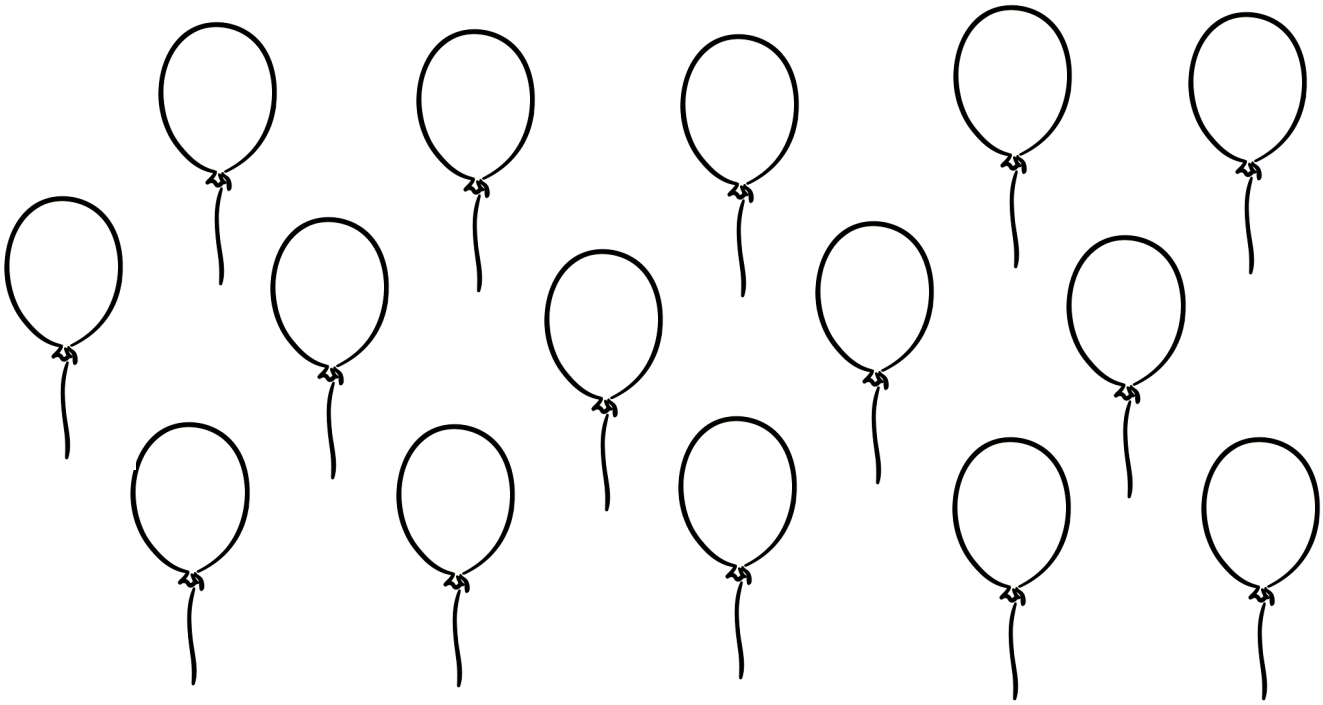

Läs i tabellen och måla ballongerna i rätt färger.

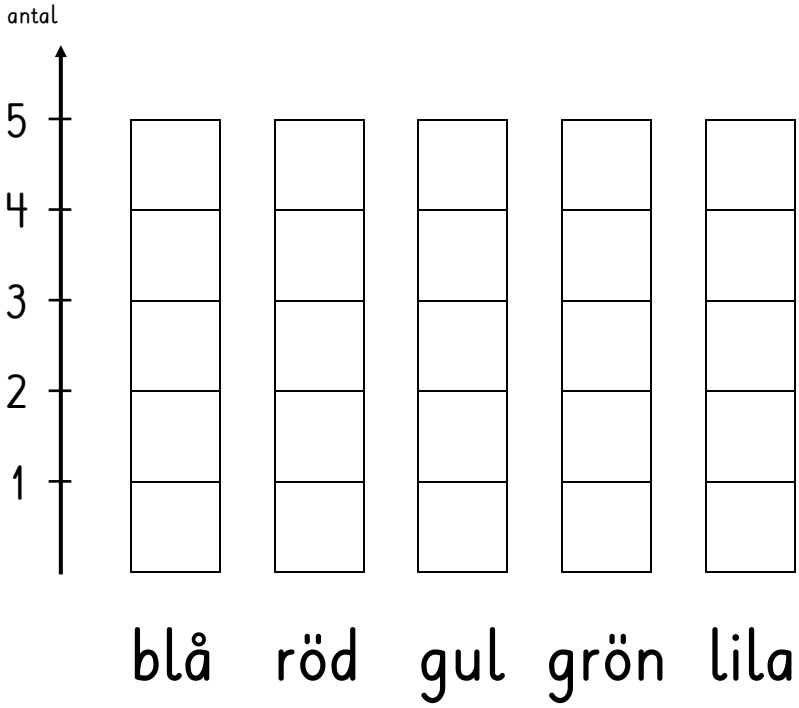

Läs i tabellen.

blå	2
röd	5
gul	1
grön	4
lila	3

Fyll i diagrammet.

Enkel tabell 3 0 - 20

Hur många växter samlar Enes och Elsa in?
Fyll i tabellen.

Enes		Elsa
8	Elsa samlar in dubbelt så många ekollon som Enes.	
12	Elsa samlar in hälften så många blad som Enes.	
7	Elsa samlar in dubbelt så många bär som Enes.	
18	Elsa samlar in hälften så många svampar som Enes.	

Fyll i diagrammet.

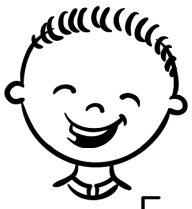

Enes

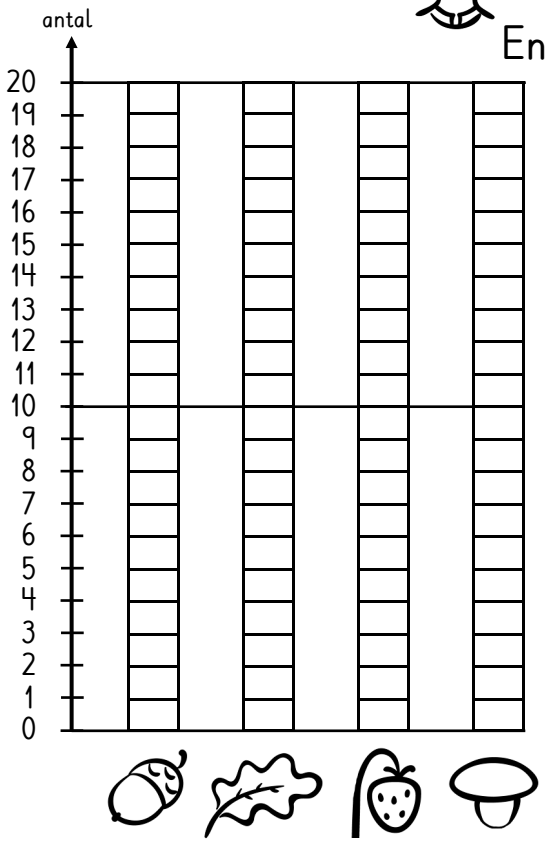

Fyll i diagrammet.

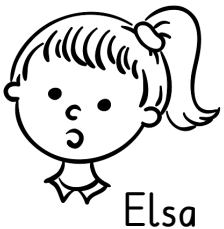

Elsa

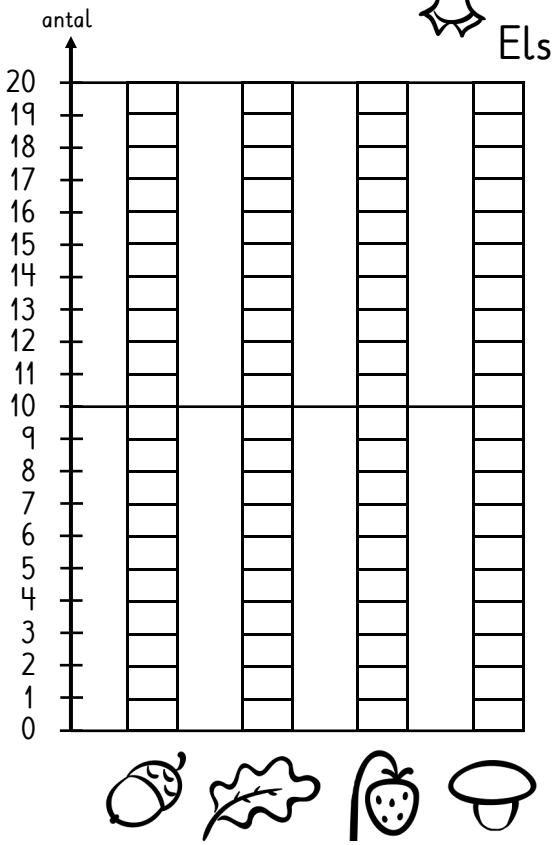